M1 opgave 5 #13

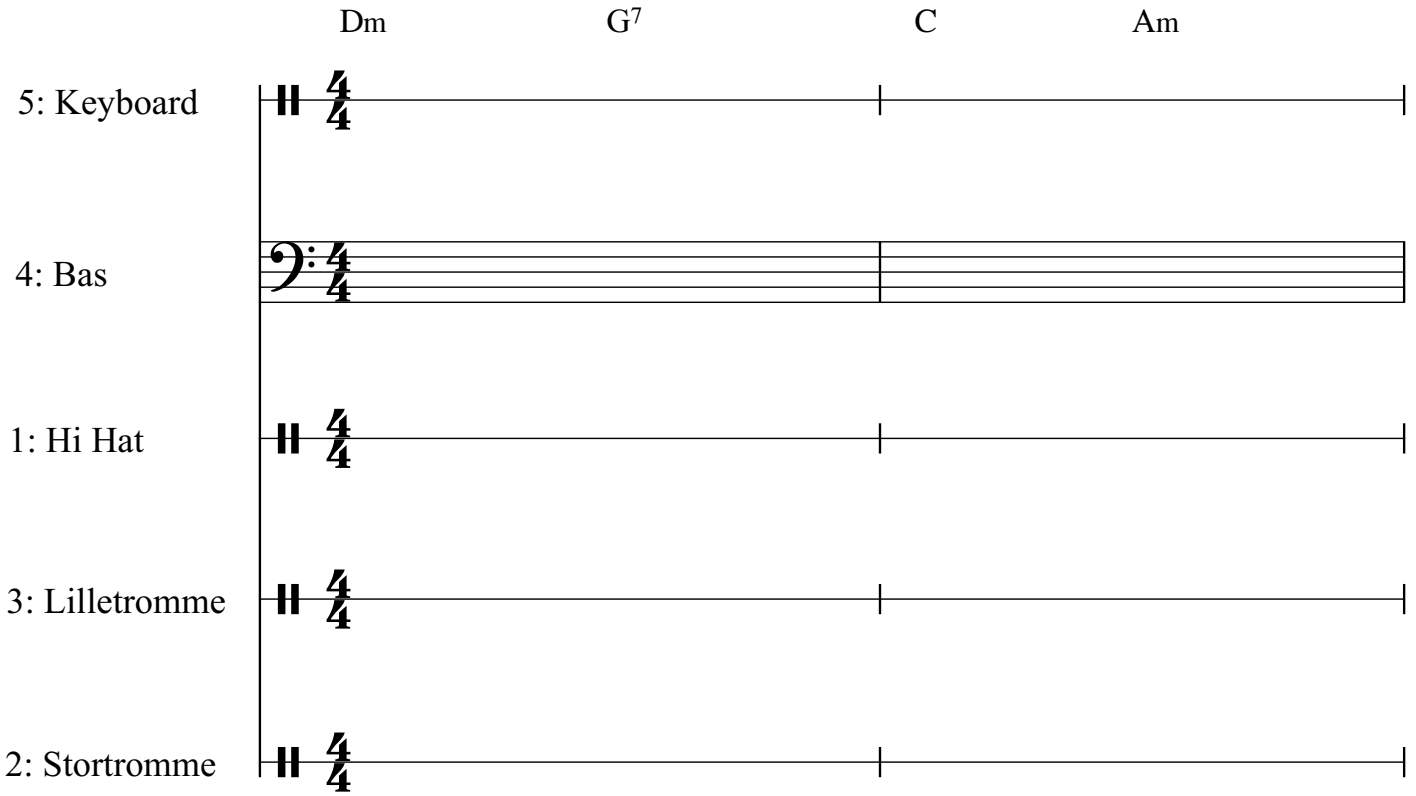

Notér det totakters ostinat som du kan høre på http://tartelet.dk/music_theory_m1.html
Bassens starttone er D.

Indledningsvis hører du fire fjerdedelsmarkeringer for at fastlægge tempo.
Herefter introduceres de fem ostinater i den rækkefølge som cifrene angiver
i partituret nedenfor:

1. hi hat
2. stortromme
3. lilletromme
4. bas
5. keyboard

Hvert totaktsostinat spilles to gange før næste instrument introduceres.