Plank Opgave 4

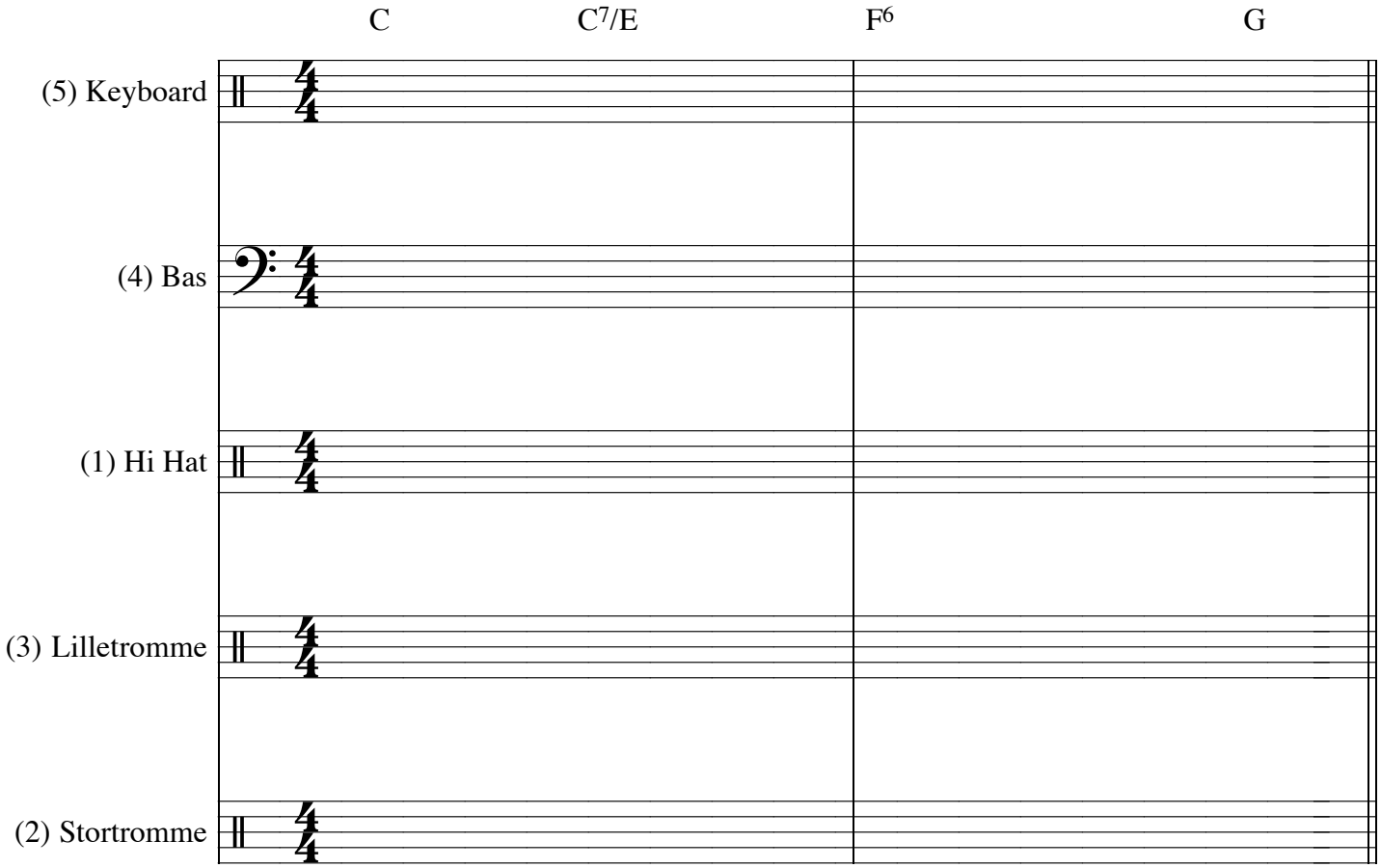

Du skal notere de ostinater du hører på lydfilen.
Lydfilen finder du her:
http://tartelet.dk/musikteori/music-theory1/M1-5-aflytning/audio/M1-5_PlankOpg4.mp3

Indledningsvis hører du fire fjerdedelsmarkeringer for at fastlægge tempo.
Herefter introduceres de fem ostinater i den rækkefølge som cifrene angiver i partituret nedenfor.
Hvert totaktsostinat spilles to gange før næste instrument introduceres.
Bassens starttone er C.
Keyboardstemmen skal kun noteres rytmisk.

nicolai glahder